山东大学

二〇一八年招收攻读硕士学位研究生入学考试试题

科目代码 848　　科目名称 电子技术基础

（答案必须写在答卷纸上，写在试题上无效）

一、 填空（共 10 分，每空 1 分）

1. 模拟信号的特点是_____，数字信号的特点是_____。

2. 甲乙类功放工作在_____状态，它可以克服_____失真。

3. 正弦波振荡器由基本放大器、正反馈网络、_____、_____组成。

4. 逻辑门在输出高电平时所带的负载被称为_____负载，逻辑门在输出低电平时所带的负载被称为_____负载。

5. 集成触发器的直接置 1 端和直接置 0 端是用来预置_____状态的，若它们是低电平有效的，当不用时应将它们放在_____。

二、选择填空（每空 2 分，共 10 分）

1.

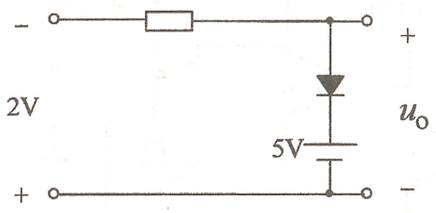

二极管电路如图所示，设二极管的导通压降为 0，则 u_O=_____。

A. 5V　　B. -2V　　C. 7V

2. 在某个电压串联负反馈放大器中，设其输入电压 u_i=10mv，输出电压 u_o=1v，基本放大器的放大倍数 A=10^3，则其反馈深度 1+AF=_____。

A. 50　　B.20　　C. 10

3.

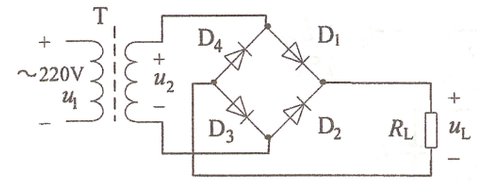

桥式整流电路如图，设其 U_2 =30V，则其二极管承受的最高反向电压为_____。

A. 27 V　　B.42V　　C. 30V

4. 下列逻辑门中，不能实现 $L=\overline{A}+\overline{B}$ 的是_____。

A. 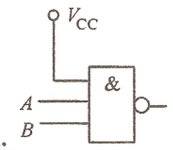

B. 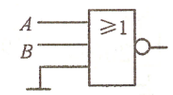

C. 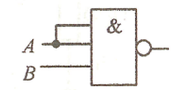

5. 逻辑函数 $L=\overline{(A+B)(\overline{A}+C)}$ 的反函数是_____

A. $(A+B)(\overline{A}+C)$　　B. $\overline{(A+B)}(\overline{A}+C)$　　C. $(A+B)(A+C)$

三、（共 20 分）

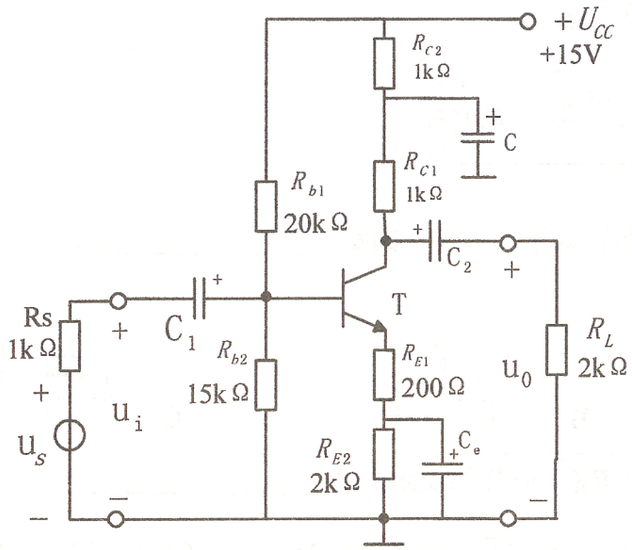

晶体管组成的放大器如题三图所示，已知 β=100，U_{BE}=0.7V，耦合电容对交流均可看成短路。试求：

1、估算电路的静态工作点 Q。（4 分）

2、画出放大器的中频微变等效电路图。（4 分）

3、求放大器的输入电阻 R_i 和输出电阻 R_0。（6 分）

4、计算放大器的中频电压放大倍数 A_u 及 A_{us}。（4 分）

5、在实验过程中，若电容 C 开路，对放大器的电压放大倍数及输出电阻有何影响？（2 分）

考试结束后请将本试题与答题纸（卡）一并交回

题三 图

四、（共 17 分）

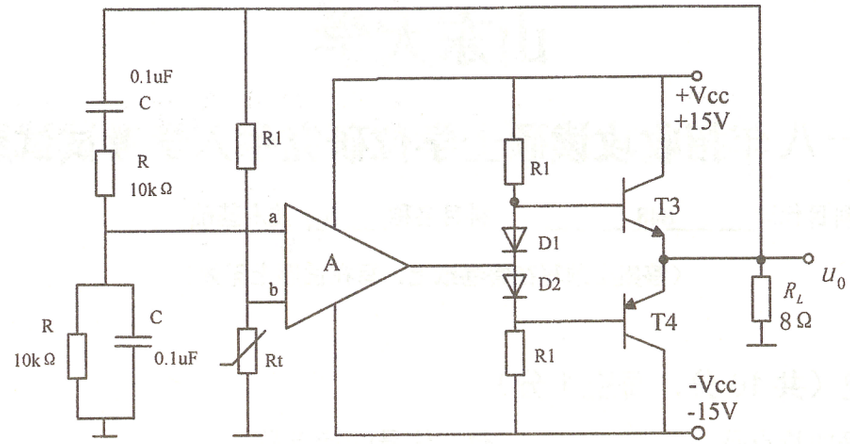

正弦波信号发生器电路如图所示。试分析：

1、指出 T_3、T_4 组成的电路名称，有何特点？ （3 分）

2、根据正弦波振荡器的相位平衡条件，正确标注出集成运算放大器的同相端和反相端的位置。（2 分）

3、估算输出正弦波信号 u_0 的频率。（5 分）

4、要求电路具有自动稳幅作用，R_t 应具有正温度系数还是负温度系数？（2 分）

5、设 T_3、T_4 管的饱和压降 U_{CES}=0V，估算电路的最大输出不失真功率 P_{0m} 及消耗在每只管子上的最大管耗 P_{Tmax}。（5 分）

题四 图

五、（共 16 分）

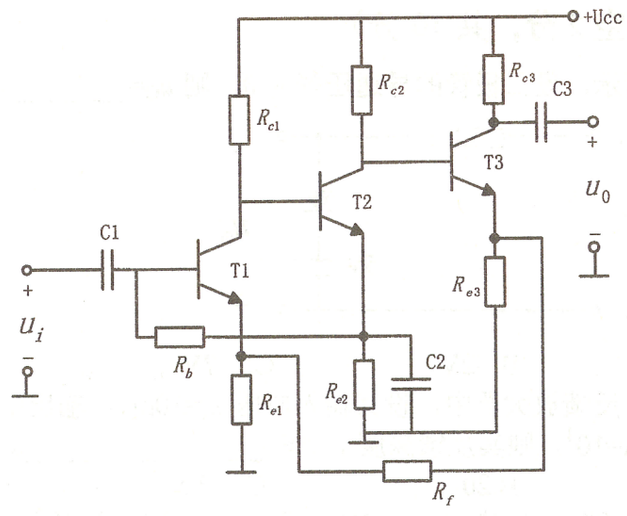

晶体管组成的深度负反馈放大器如图所示。试分析：

1、指出该电路中存在的交流负反馈类型。（4 分）

2、估算该电路的电压放大倍数 $A_{uf} = \dfrac{u_0}{u_i}$ 的表达式。（6 分）

3、估算该电路的输入电阻 R_{if} 及输出电阻 R_{0f} 的表达式。（6 分）

题五 图

考试结束后请将本试题与答题纸（卡）一并交回

六、（共 10 分）

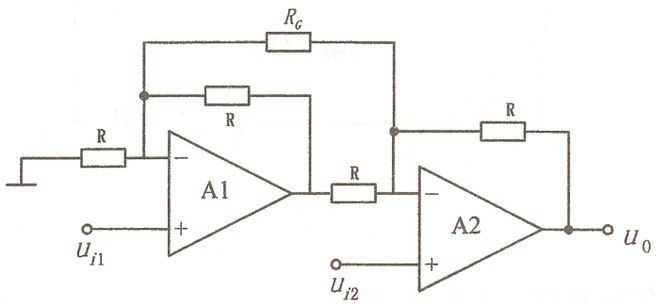

由理想集成运算放大器组成的电路如图所示。试分析：

1、求出 u_0 与 u_{i1}、u_{i2} 的关系表达式。（8 分）

2、指出该电路的功能。（2 分）

题六 图

七、（共 12 分）

1、由集成稳压器 LM7812 组成的直流稳压电源如图题图（a）所示，已知变压器副边电压 U_2=15V（有效值），若负载电阻 R_L=20Ω，求消耗在 LM7812 上的功率是多少？（6 分）

2、对于电路图（b），已知稳压管的稳定电压 U_Z=±6V，当输入电压 u_i=5V 时，求输出电压 u_0 的值。（6 分）

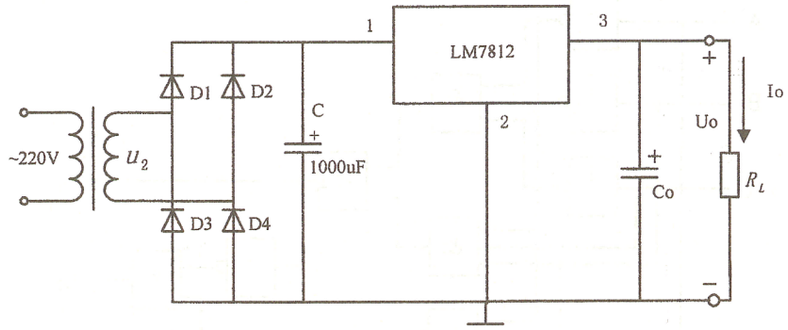

(a)

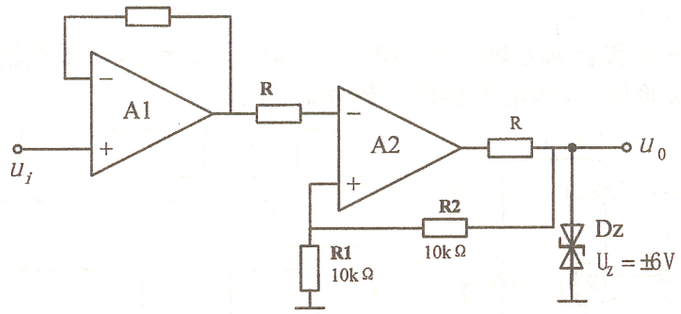

(b)

题七 图

八、解答下列各题。（每小题 4 分，共 16 分）

1. 用卡诺图化简下列逻辑函数。

$$F_1 = \overline{AC + \overline{A}BC + \overline{B}C} + AB\overline{C}$$

$$F_2(A,B,C,D) = \sum m(2,4,6,7,12,15) + \sum d(0,1,3,8,9,11)$$

2.

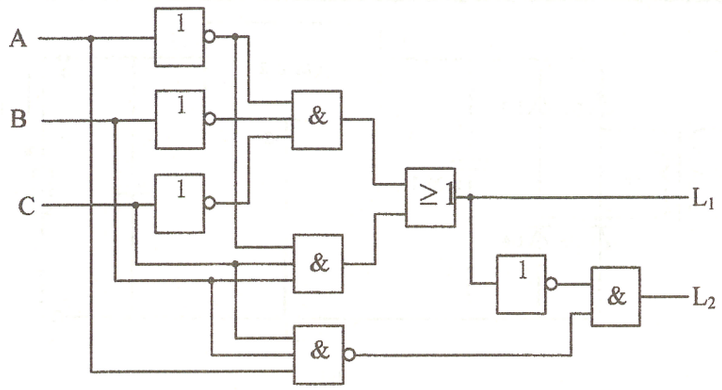

写出本题图 1 所示电路的真值表。

考试结束后请将本试题与答题纸（卡）一并交回

题八图 1

3.

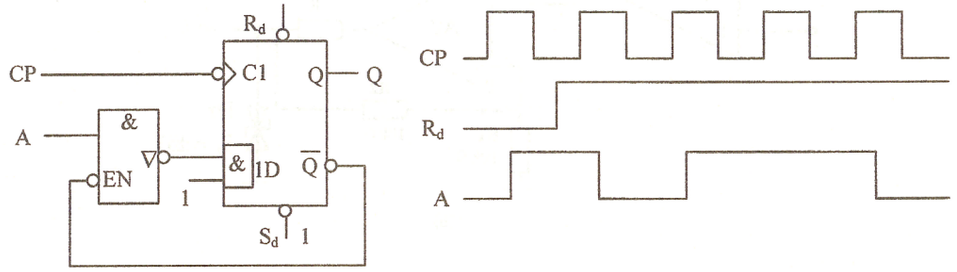

由 TTL 门电路和 D 触发器组成的电路如本题图 2 所示，试根据输入信号的波形，画出输出 Q 的波形图。（设触发器的初始状态为 0）

题八图 2

4.

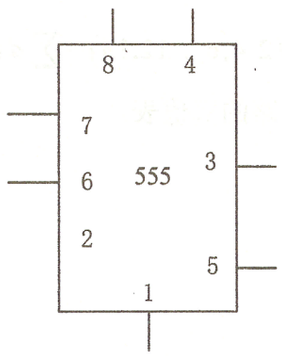

给定 555 定时器的电源为 15V，两个可选电容 C_1=100 μF、C_2=0.01 μF。试用 555 定时器设计一个单稳态触发器，要求输出脉冲宽度在 1~10s 的范围内可手动调节，555 定时器框图见本题图 3。

题八图 3

九、组合逻辑电路设计。（共 10 分）

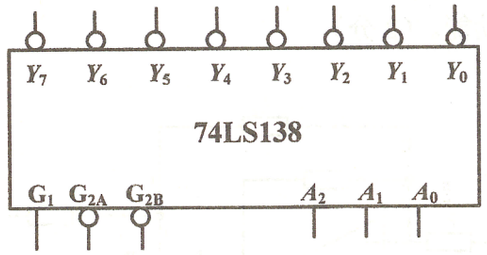

用红、黄、绿三个指示灯表示三台设备的工作情况：绿灯亮表示全部正常；红灯亮表示有一台不正常；黄灯亮表示两台不正常；红、黄灯全亮表示三台都不正常。列出控制电路真值表，要求用 74LS138（见本题图）和适当的与非门实现此电路。

题九图

十、时序逻辑电路分析。（共 15 分）

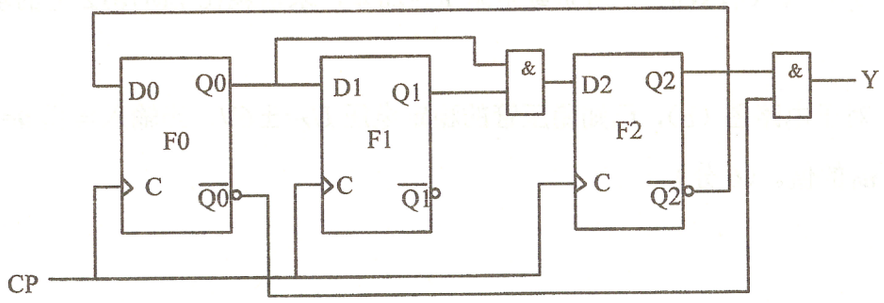

分析本题图所示电路，设初始状态为 $Q_2Q_1Q_0=000$。

1. 写出各触发器的驱动方程、状态方程和输出方程；（6 分）

2. 列出状态表、画出状态转换图，并分析该电路能否自启动；（6 分）

3. 画出该电路输出 Y 对应 CP 脉冲信号的波形图。（3 分）

题十图

十一、计数器应用。（每小题 7 分，14 分）

1.

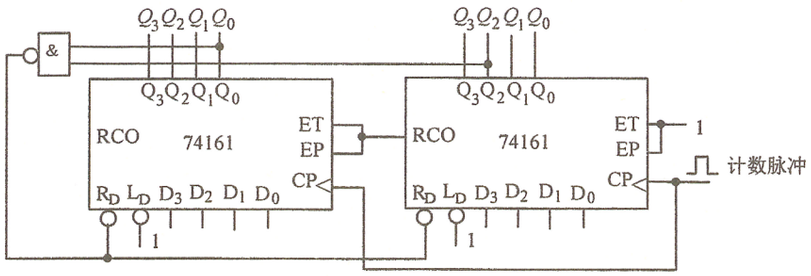

十六进制加法计数器 74161 的功能表如下，分析本题图实现几进制计数器 。

考试结束后请将本试题与答题纸（卡）一并交回

74161 功能表

清零	预置	使能		时钟	输出				工作模式
R_D	L_D	EP	ET	CP	Q_3	Q_2	Q_1	Q_0	
0	X	X	X	X	0	0	0	0	异步清零
1	0	X	X	↑	D_3	D_2	D_1	D_0	同步置数
1	1	0	X	X		保	持		数据保持
1	1	X	0	X		保	持		数据保持
1	1	1	1	↑		计	数		加法计数

2. 用反馈置数法将 74161 构成 9 进制计数器，并画出状态转图。

考试结束后请将本试题与答题纸（卡）一并交回